نام خانوادگی :
پایه : دوم

عنوان درس : ریاضی
نام آموزگار :

سال تحصیلی ۹۲-۱۳۹۱

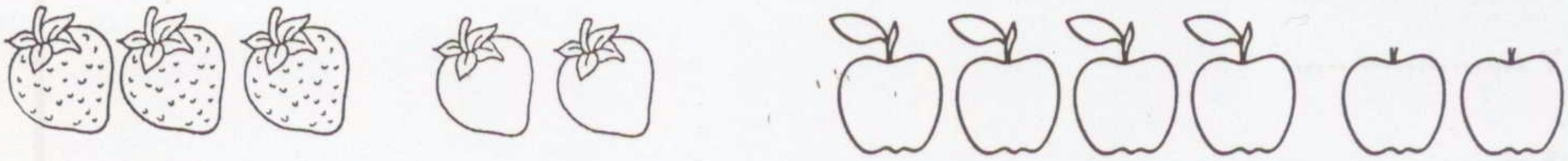

با توجّه به شکل حاصل جمع و تفریق ها را پیدا کن.

..... + ... = ...

..... - ..... = ...

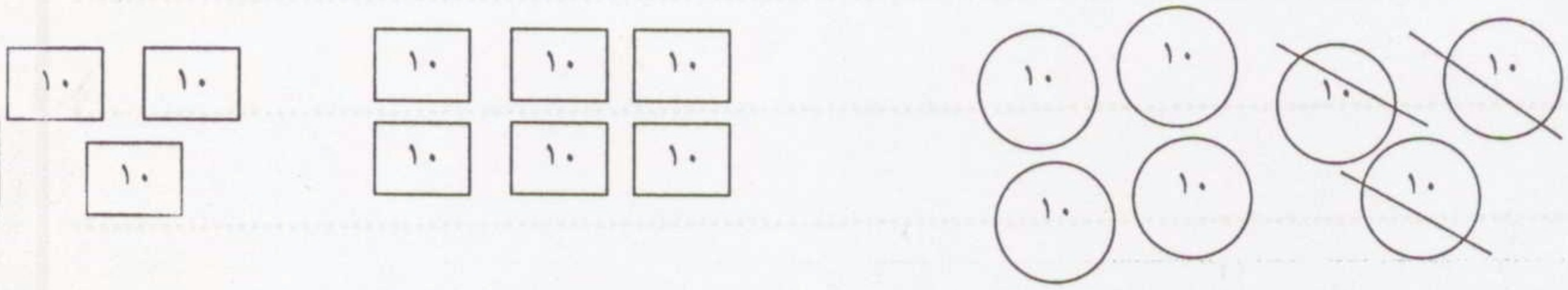

..... + ... = ...

..... - ..... = ...

روی محور جواب جمع یا تفریق را نشان دهید.

۲۰
+ ۵۰

۸۰
- ۳۰

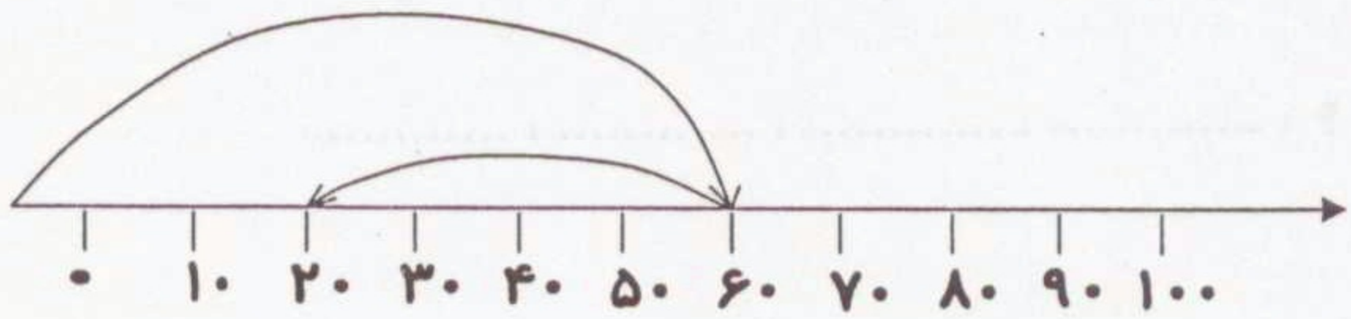

جمله ی عددی مربوط به محور زیر را بنویسید.

حاصل جمع های زیر را هر طور که دوست دارید به دست آورید.

۸ + ۸ = ...

۷ + ۸ = ...

۵ + ۷ = ...

۶ + ۹ = ...

چه طوری جواب ها را به دست آوردید؟

.....

.....

.....

آخ جون جدول

جدول جمع و تفریق را کامل کنید.

+	۴	۳	۷	۲	۰	۵
۳						
۴						

−	۳	۸	۵	۷	۶	۹
۱۲						
۱۷						

پدر ۱۵ عدد گوجه فرنگی خریده و در یخچال چید. مادر برای سالاد و غذا ۷ عدد گوجه فرنگی را استفاده کرد. چند گوجه فرنگی در یخچال باقی مانده است؟

الگوی زیر را کامل کنید.

۱۳ ، ۱۶ ، ..... ، ..... ، .....